時こくと 時間
時計を 見て 答えましょう２（７）

年　　組　名前

つぎの 時間は 何分ですか。

1

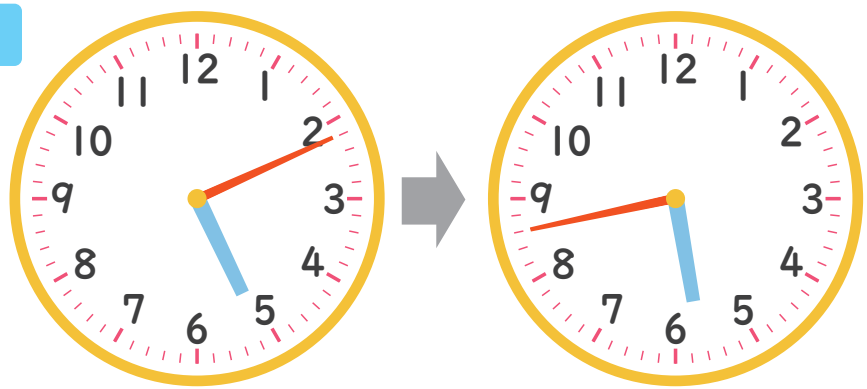

答え　32分

2

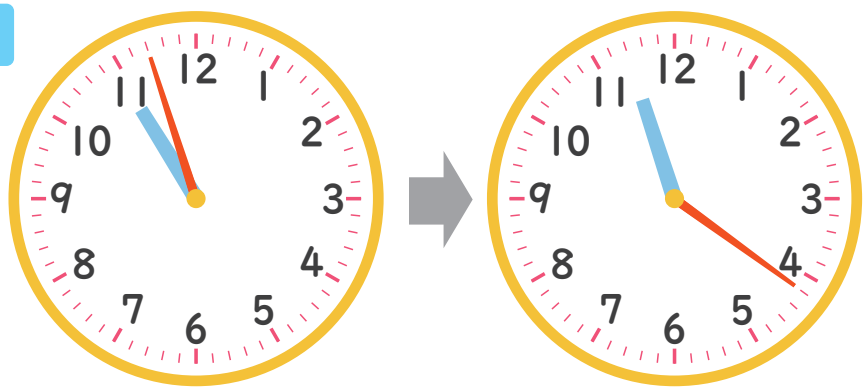

答え　24分

3

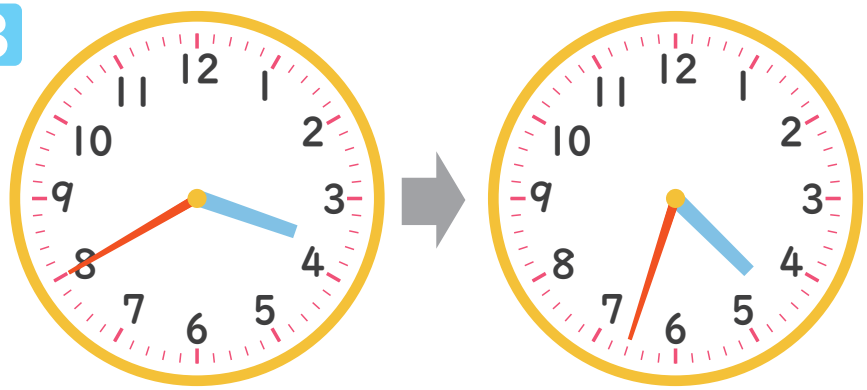

答え　53分

4

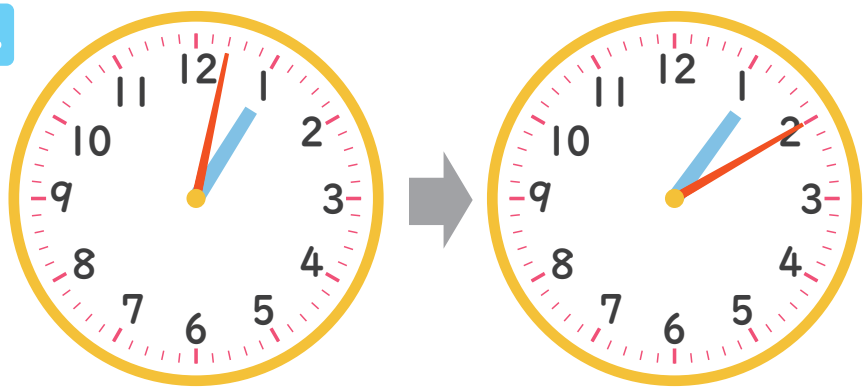

答え　8分